EJES DE SIMETRÍA

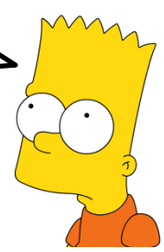

Un eje de simetría es una línea recta que divide a una figura en dos partes iguales, de tal manera que la mitad es el espejo de la otra. Si una figura tiene por lo menos un eje de simetría, se llama figura simétrica.

1.-

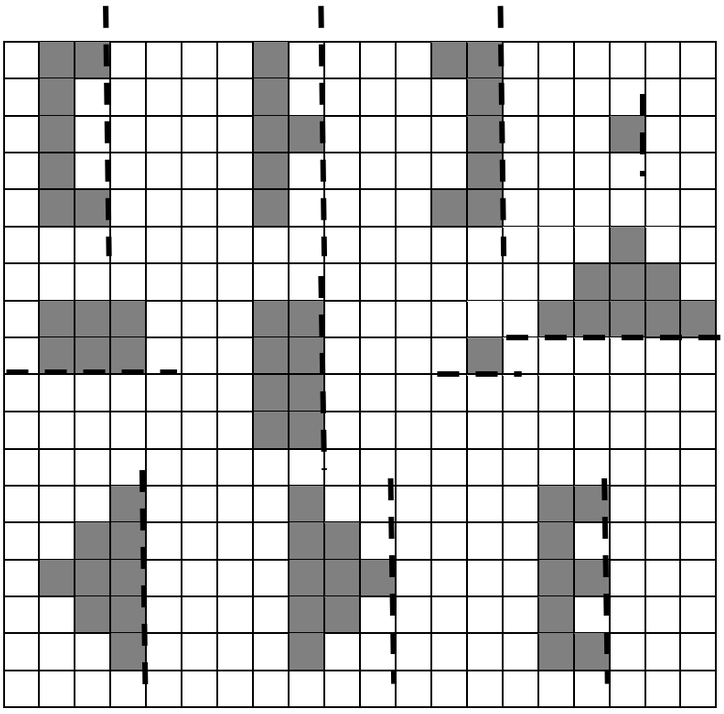

Dibuja la otra mitad de cada una de estas figuras simétricas.

2.-

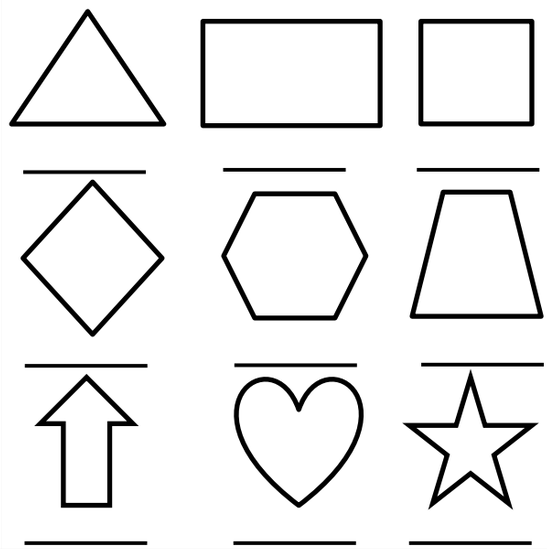

Marca los ejes de simetría de las siguientes figuras y escribe cuantos ejes de simetría tienen.

3.-

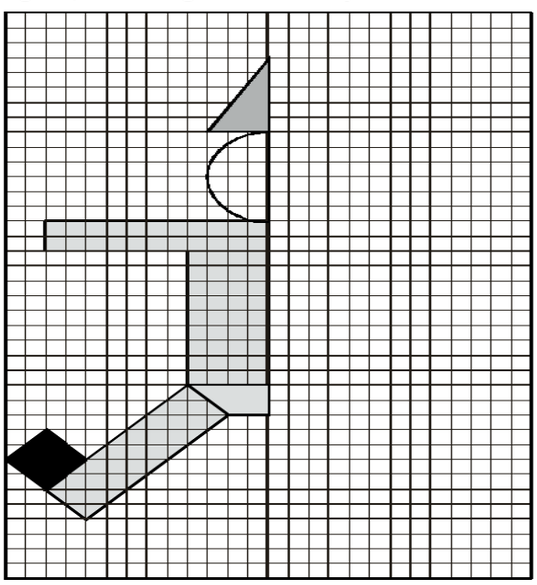

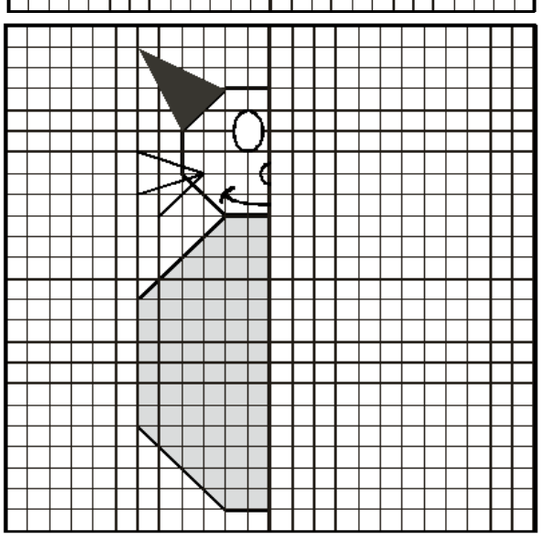

Traza y colorea la otra mitad de cada figura, la línea gruesa es el eje de simetría.

4.-

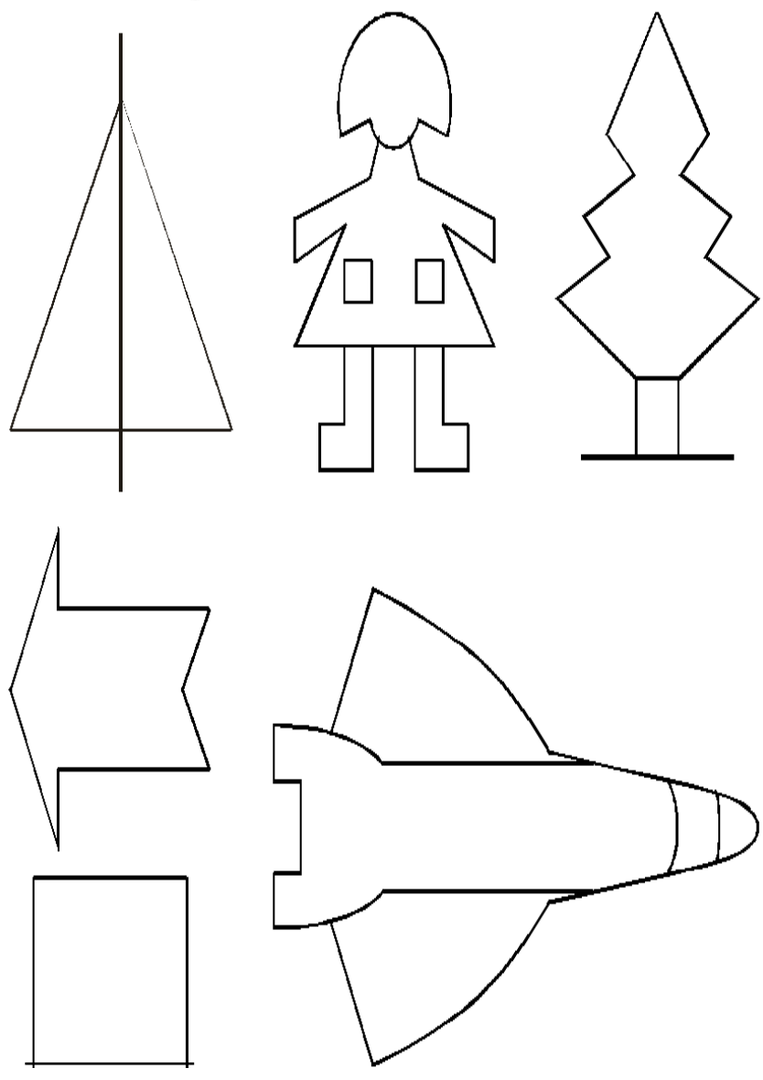

Traza con color rojo el eje de simetría y colorea las dos mitades de la figura.